پایه ی اوّل

به نام خدای مهربان

دبستان

_____

تکلیف ریاضی

تم ۱

نام زیبای من: .....

تاریخ: .....

۱-

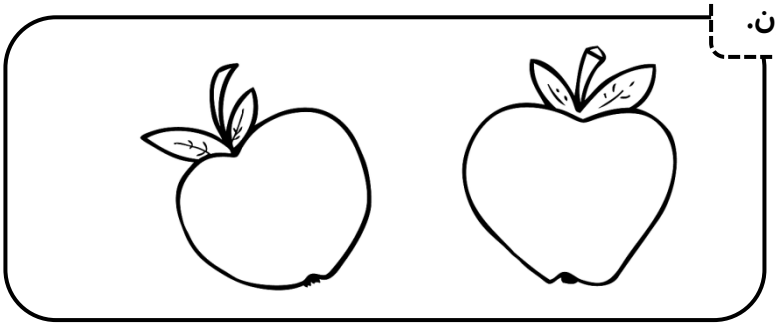

شکل سمت راست را رنگ بزن.

۲-

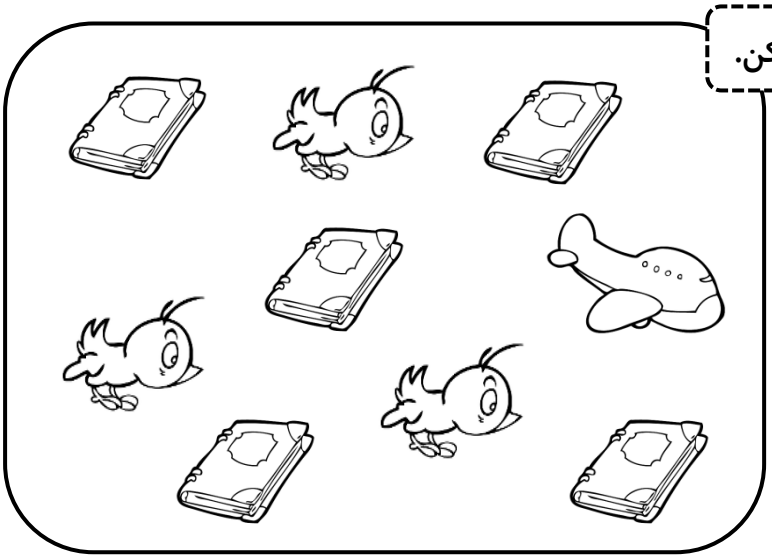

به تعداد هرشکل خانه ی مقابل آن را رنگ کن.

۳-

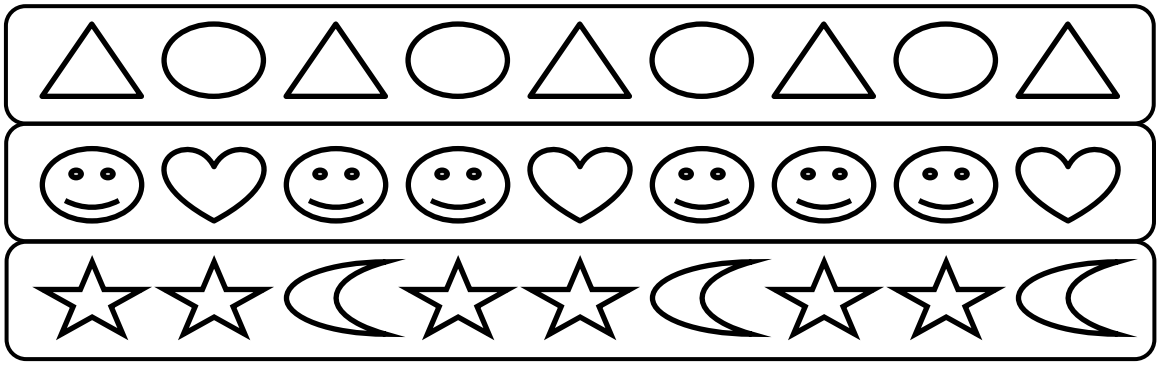

الگوهای منظّم را پیدا کن و رنگ بزن.

وبلاگ مدرسه ی آبی
Dabestaneaby.blog.ir

۴-

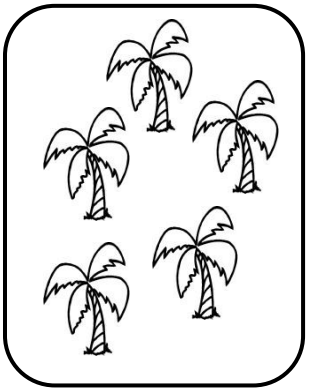

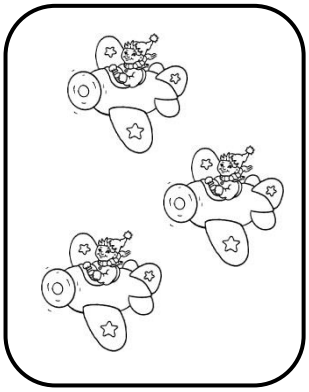

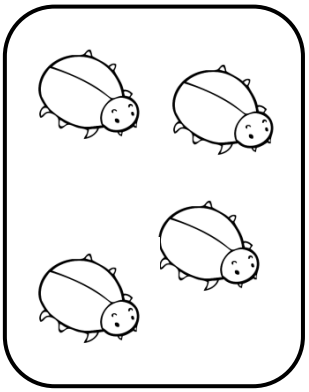

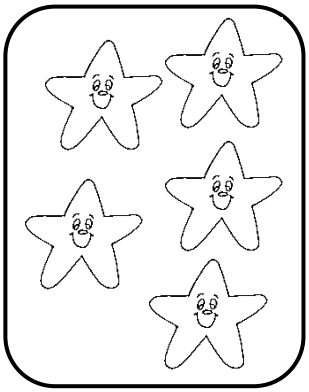

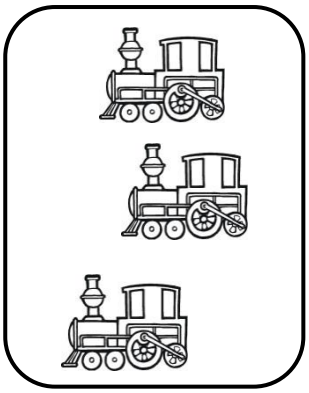

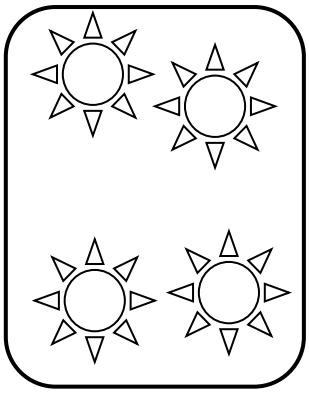

دسته هایی را که تعداد شکل هایشان مثل هم است، با خط کش به هم وصل کن.

۵- به تعداد انگشتان هردست شکل بکش.

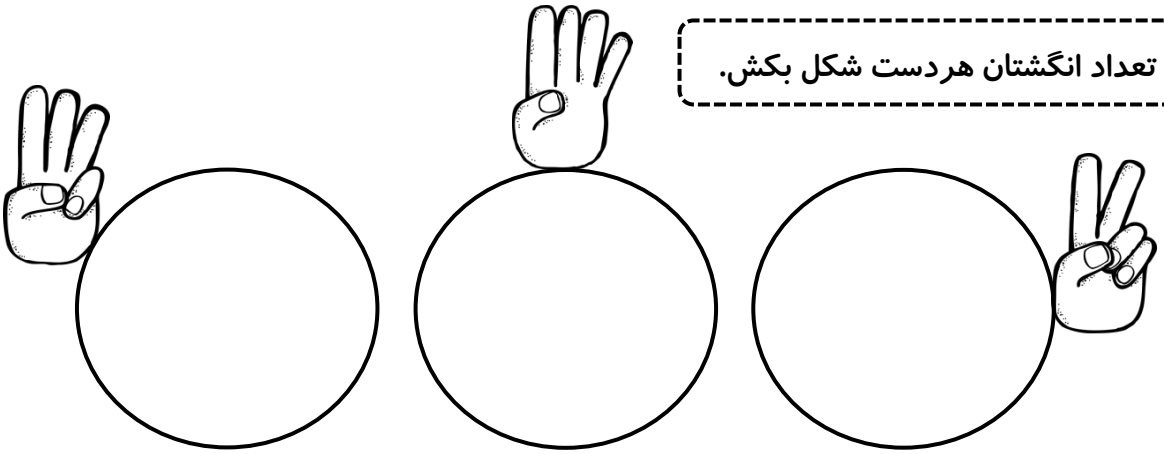

خود سنجی

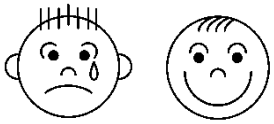

وبلاگ مدرسه رنگین
Dabestaneaby.blog.ir

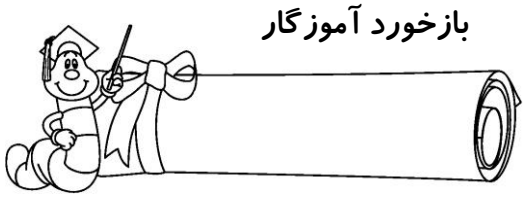

بازخورد آموزگار